(iii)

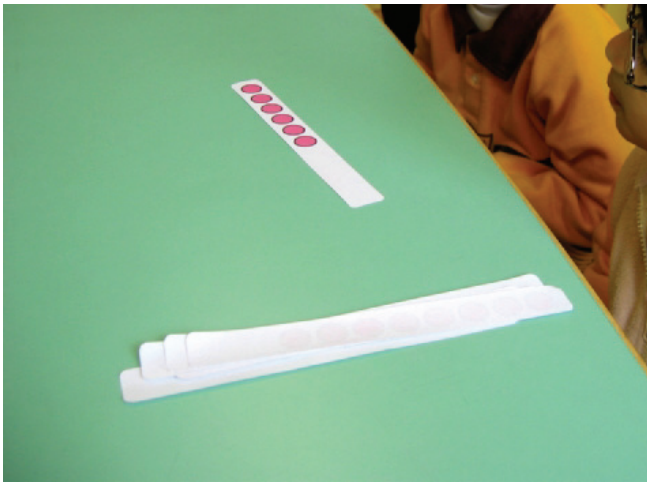

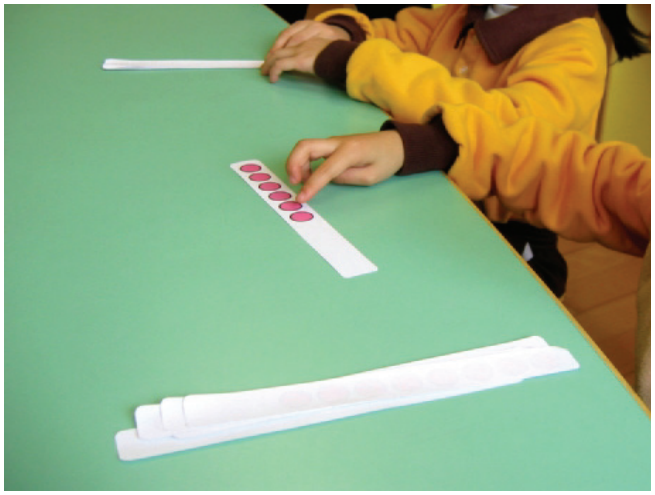

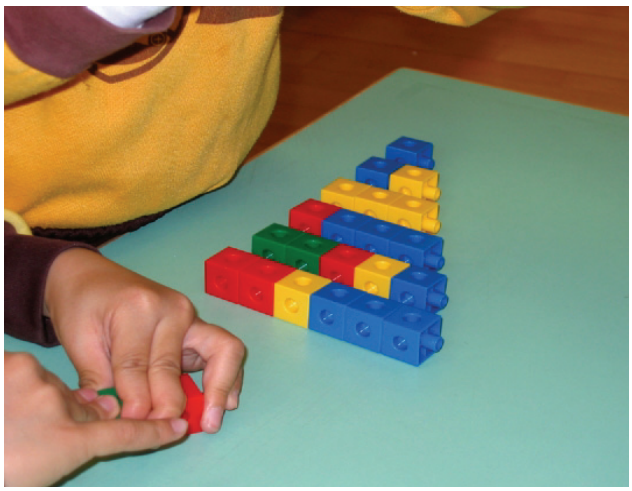

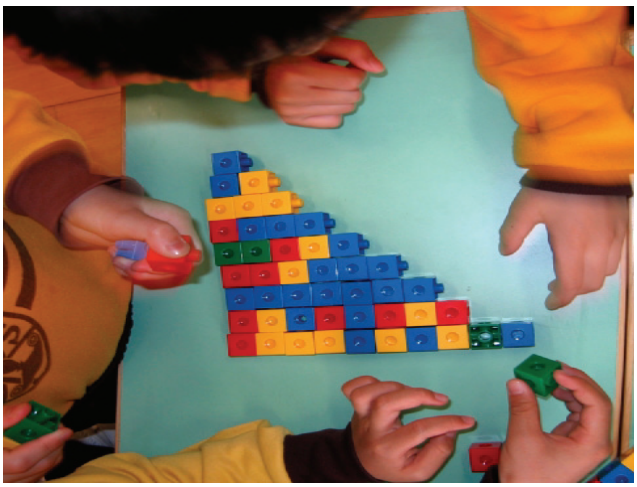

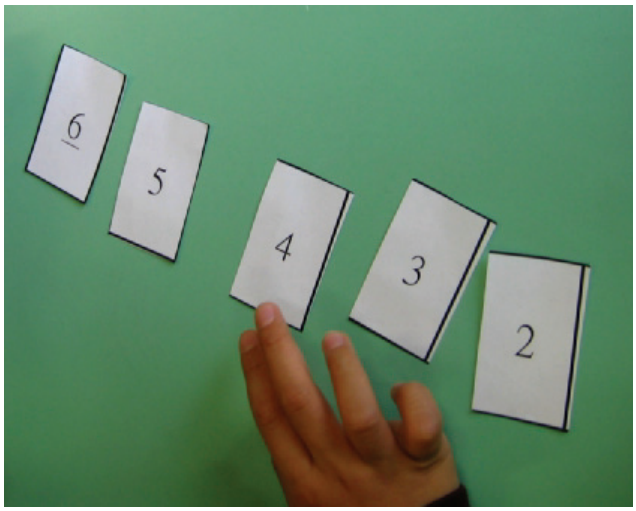

試教剪影

6
5
4
3
2

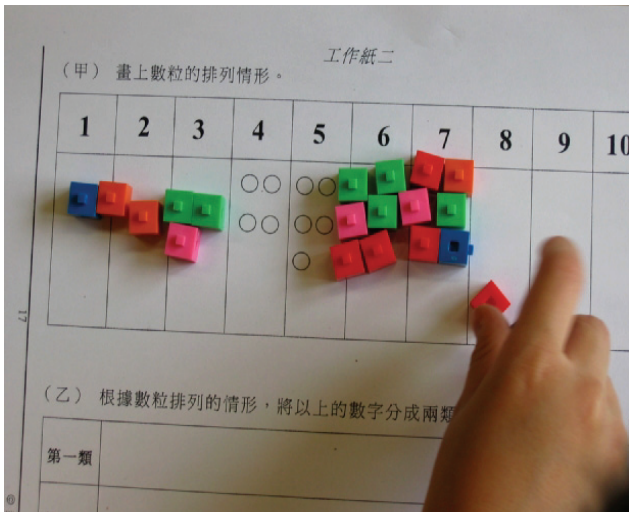
工作紙二
（甲） 畫上數粒的排列情形。
1 2 3 4 5 6 7 8 9 10
（乙） 根據數粒排列的情形，將以上的數字分成兩類
第一類

©教育局

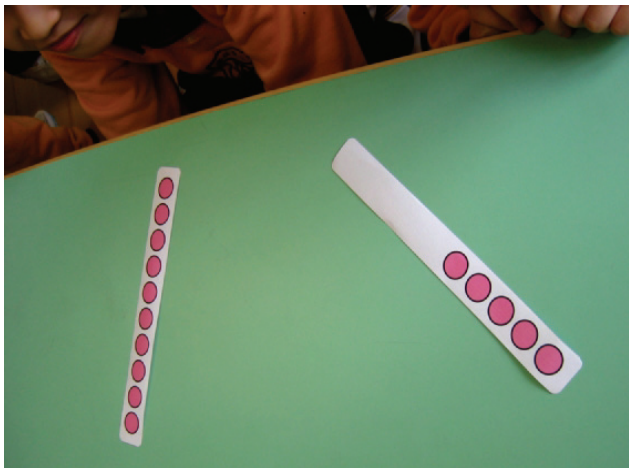

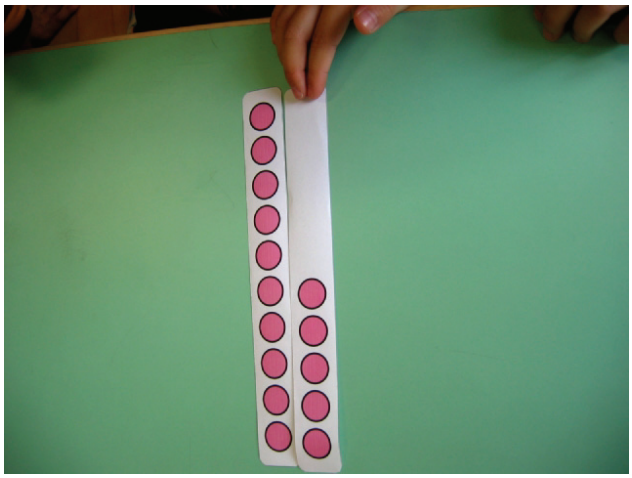

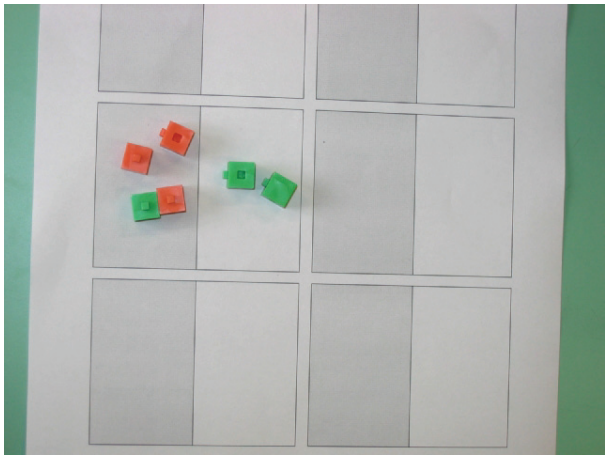

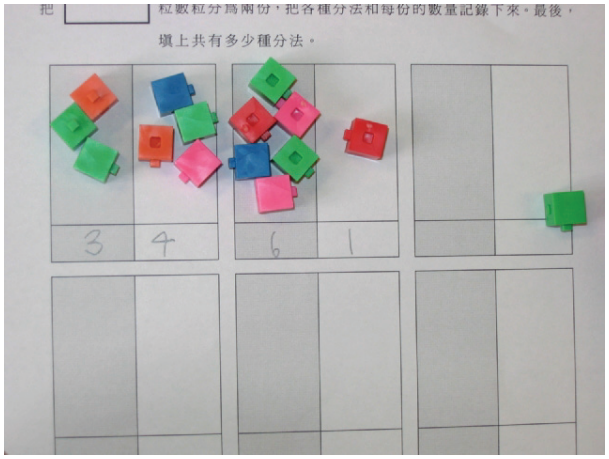

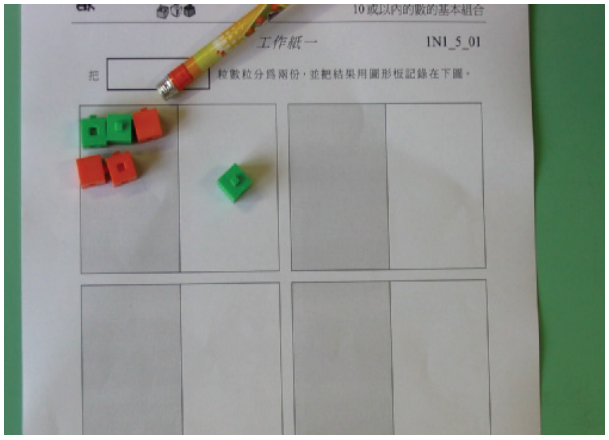

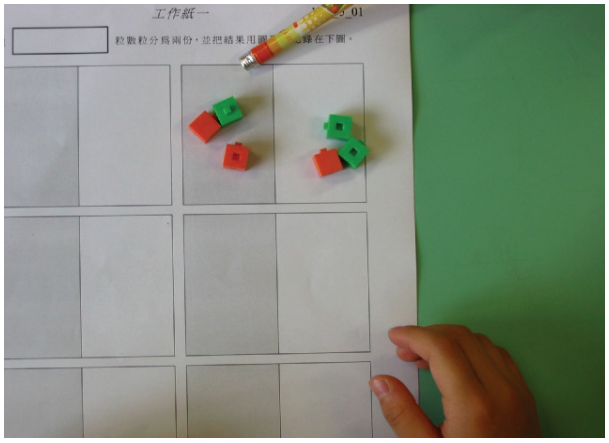

©教育局

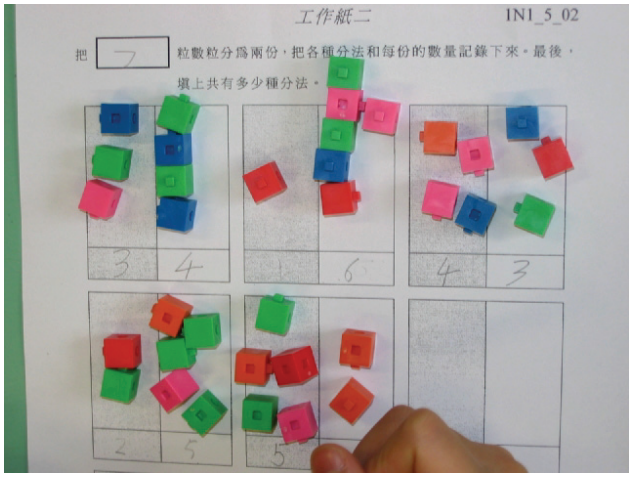
工作紙二
IN1_5_02
把 7 粒數粒分爲兩份，把各種分法和每份的數量記錄下來。最後，
填上共有多少種分法。

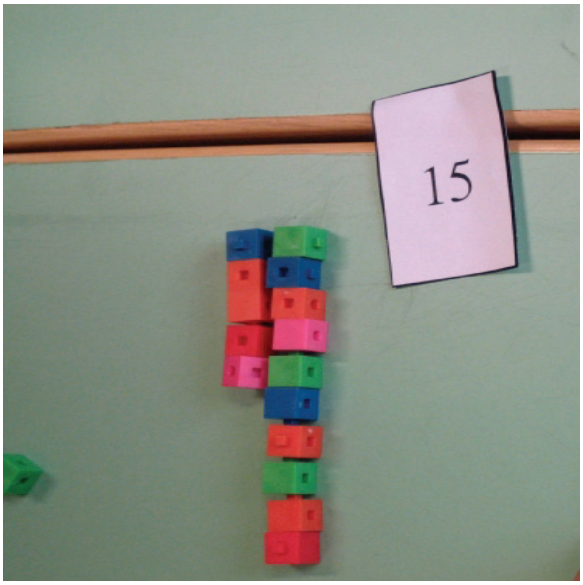
15

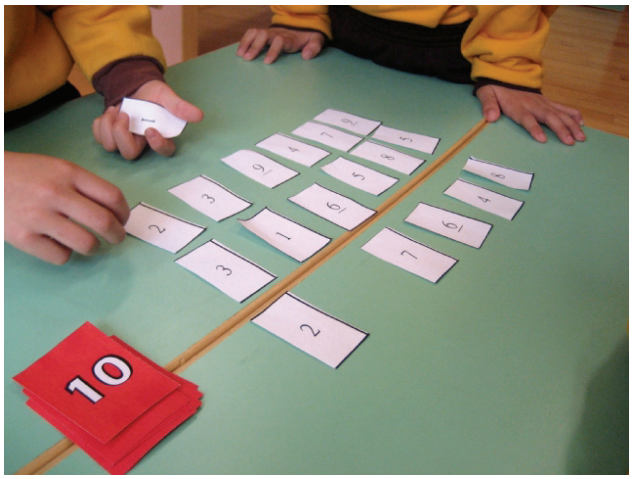
10

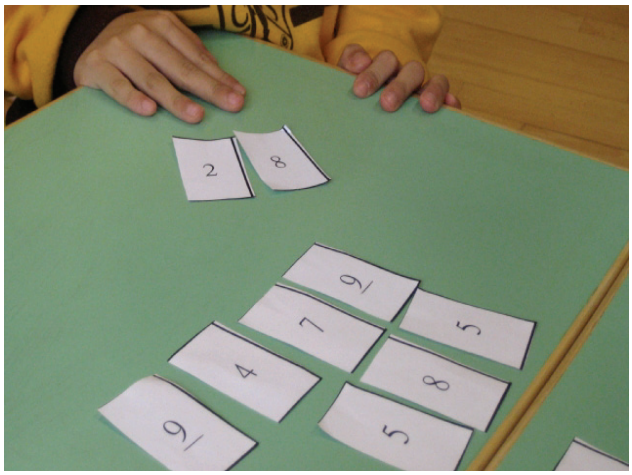

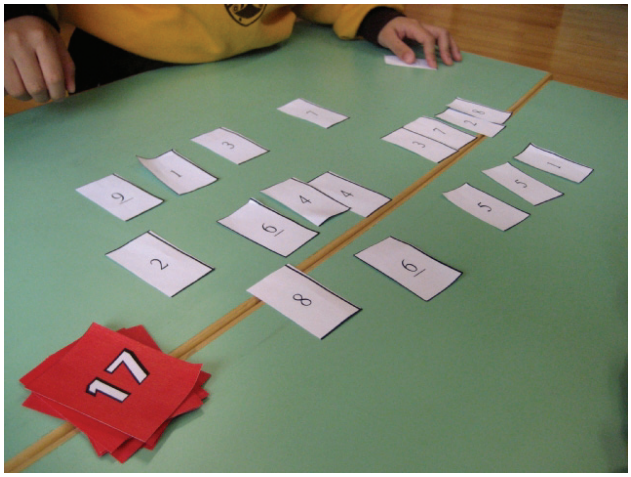
17

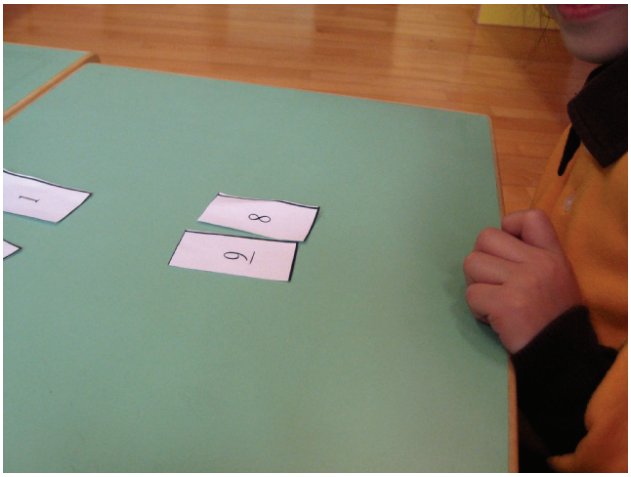

©教育局

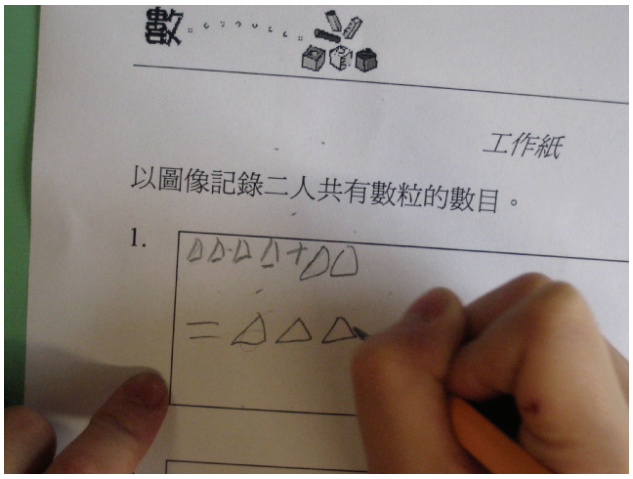
工作紙
以圖像記錄二人共有數粒的數目。
1.

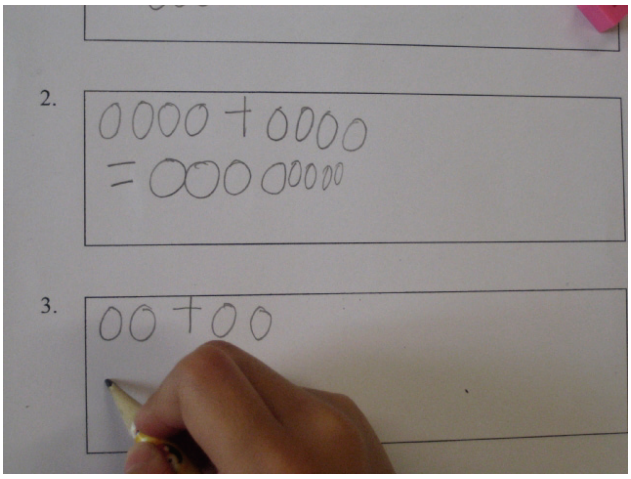
2.
3.

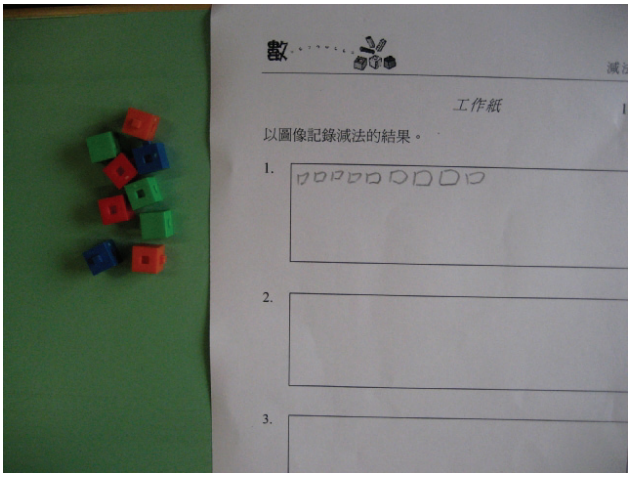
工作紙
以圖像記錄減法的結果。
1.
2.
3.

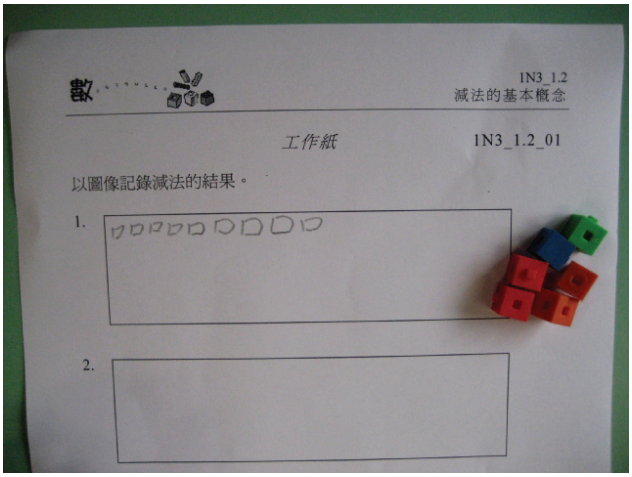
1N3_1.2
減法的基本概念
工作紙
1N3_1.2_01
以圖像記錄減法的結果。
1.
2.

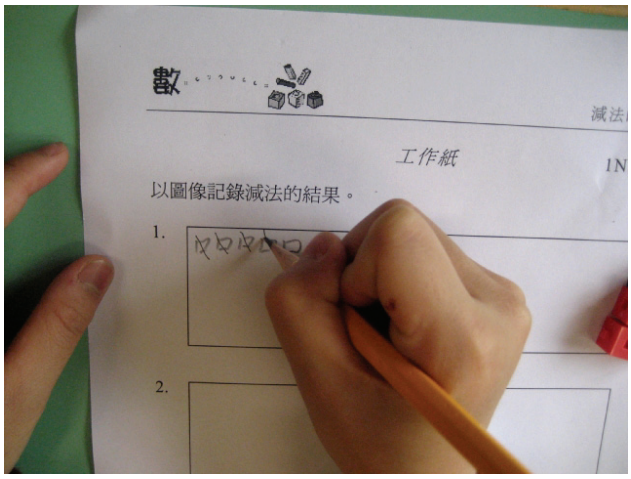
工作紙
以圖像記錄減法的結果。
1.
2.

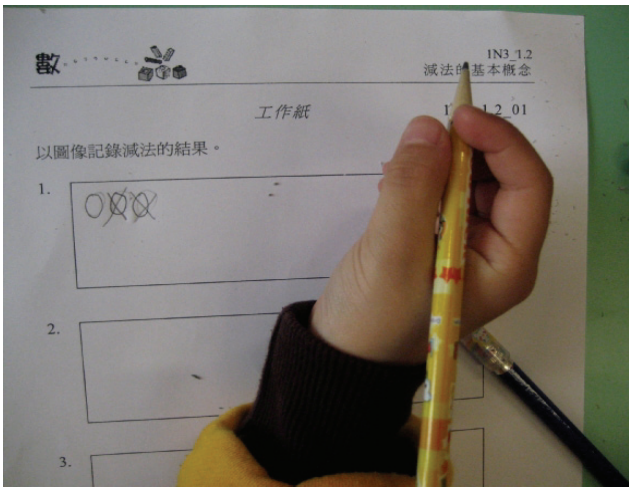
1N3_1.2
工作紙
以圖像記錄減法的結果。
1.
2.
3.

©教育局

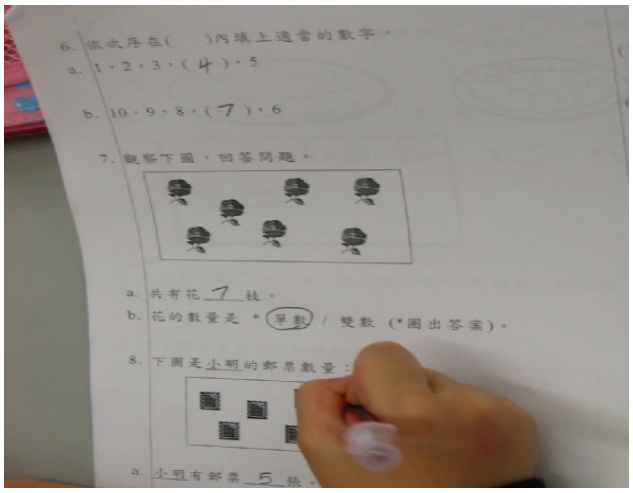
6. 依次序在(　　)內填上適當的數字。
a. 1、2、3、(4)、5
b. 10、9、8、(7)、6
7. 觀察下圖，回答問題。
a. 共有花 7 枝。
b. 花的數量是 *單數 / 雙數 (*圈出答案)。
8.

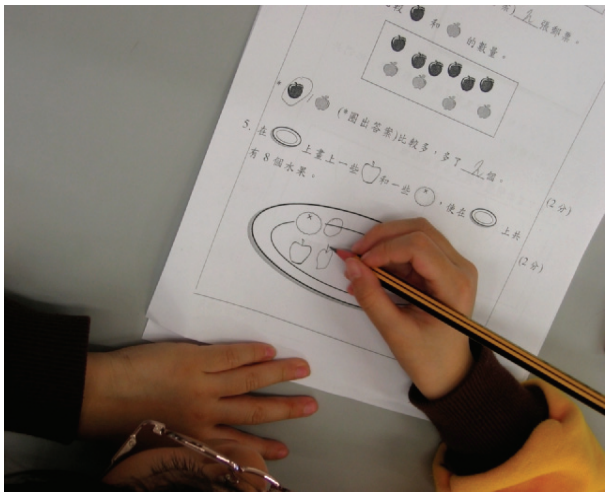

下圖是小明的郵票數量：
a. 小明有郵票 5 張。

(*圈出答案)比較多，多了 2 個。
5.

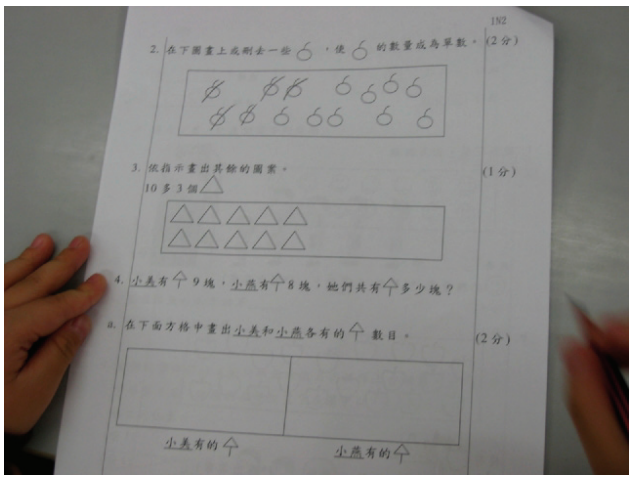

在 上畫上一些 和一些 ，使在 上共有 8 個水果。
(2分)
(2分)

182
2. 在下圖畫上或刪去一些 ，使 的數量成為單數。(2分)
3. 依指示畫出其餘的圖案。(1分)
10 多 3 個
4. 小美有 9 塊，小燕有 8 塊，她們共有 多少塊？
a.

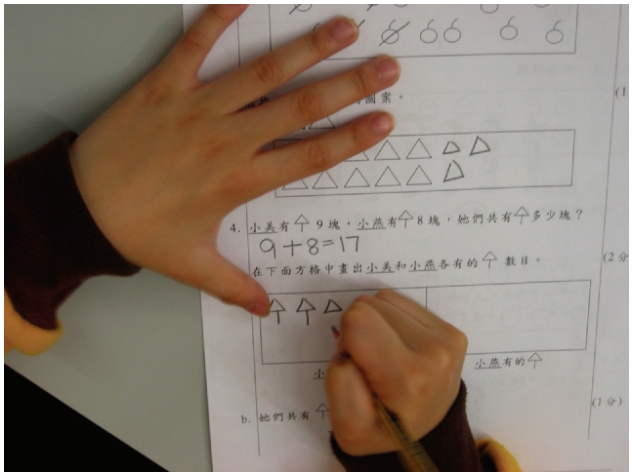

在下面方格中畫出小美和小燕各有的 數目。(2分)
小美有的
小燕有的

4.

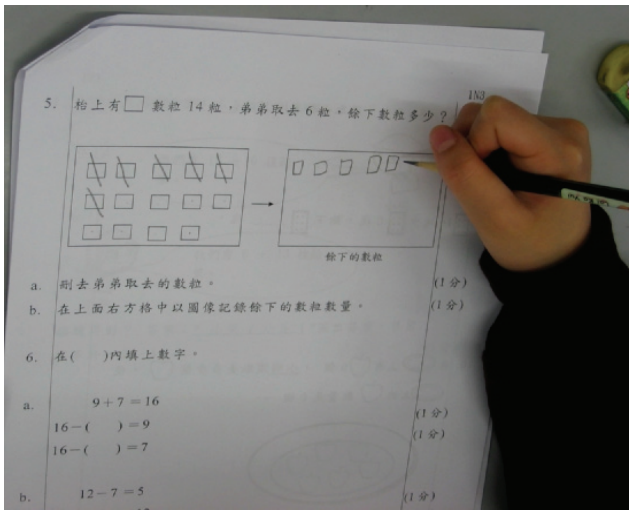

小美有 9 塊，小燕有 8 塊，她們共有 多少塊？
9+8=17
在下面方格中畫出小美和小燕各有的 數目。
小燕有的
b. 他們共有

183
5. 粒上有□ 數粒 14 粒，弟弟取去 6 粒，餘下數粒多少？
餘下的數粒
a. 刪去弟弟取去的數粒。(1分)
b. 在上面右方格中以圖像記錄餘下的數粒數量。(1分)
6. 在(　　)內填上數字。
a. 9+7=16
16−(　　)=9 (1分)
16−(　　)=7 (1分)
b. 12−7=5 (1分)

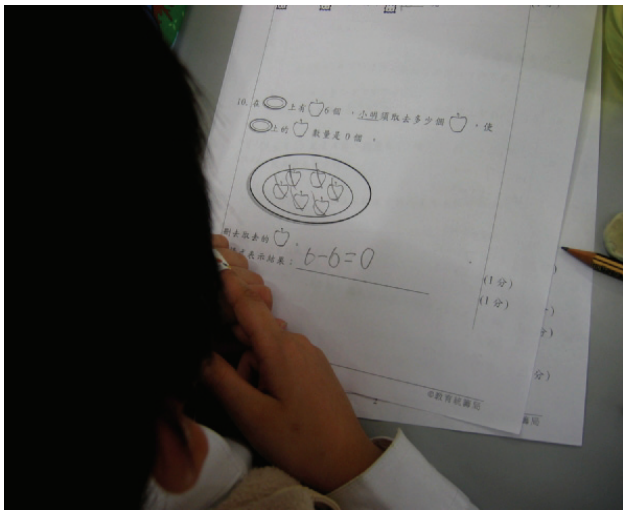
上有 6 個，小明須取去多少個 ，使 上的 數量是 0 個。
刪去取去的 ，
所餘的結果：6-6=0
(1分)
(1分)

©教育局